Unidade: A composición

Propostas de exercicio: esquemas compositivos 1.

Partindo dos seguintes esquemas compositivos, indica cal é o correspondente a cada unha das imaxes.

Esquemas compositivos simples:

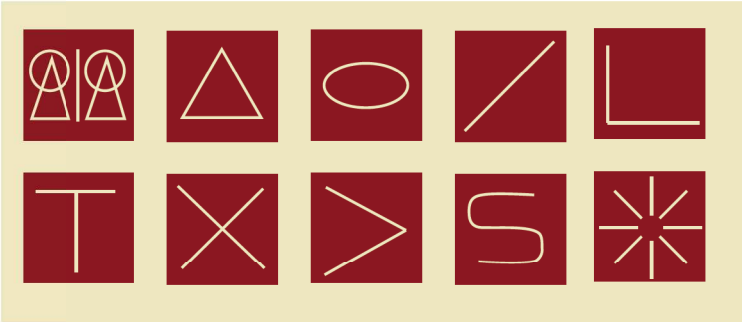

Os esquemas compositivos están na pestana dos símbolos e formas

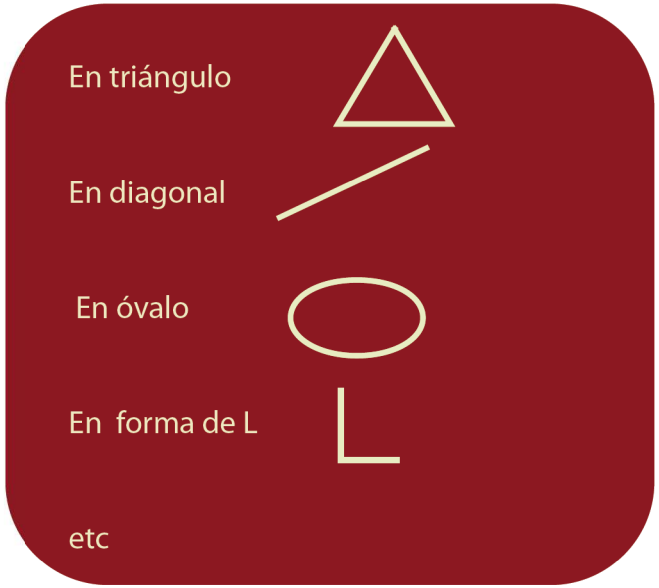

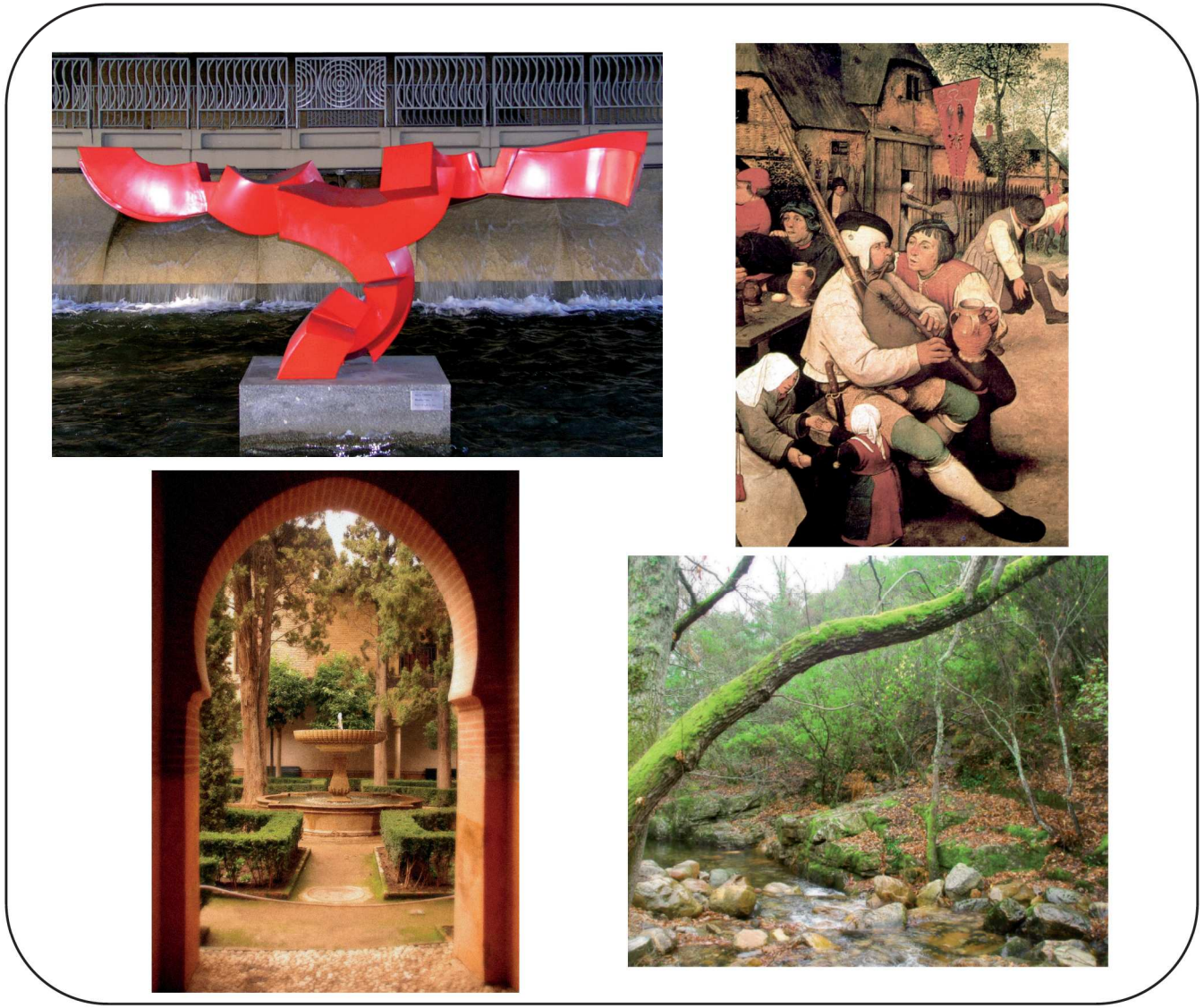